Определение топографических знаков
(практическое задание)

Код участника	

1	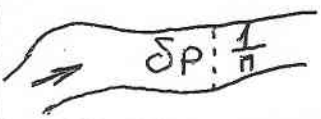	
2	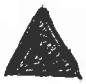	
3	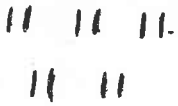	
4	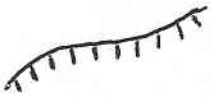	
5	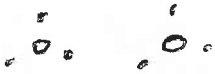	
6	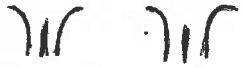	
7	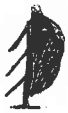	
8	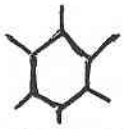	
9	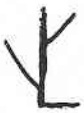	
10	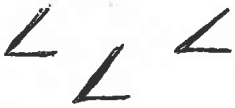	